① $a+(b,c)=b+(c,a)=c+(a,b)$

Рассмотрим 2 случая, когда пары чисел различны:

I) $a+b=b+c=c+a$
II) $a+c=b+a=c+b$ $\Rightarrow$ Можно взять 1 ур-е с двумя частями для решения:

$b+c=c+a$

$b=a \Rightarrow a=b$, т.е. число b будет равно числу a

Из II случая возьмем $a+c=b+a$:

$c=b \Rightarrow b=c$. Соответсвенно $a=b=c$ = любое натуральное число

Проверка:

$a=b=c=1$: $1+(1,1)=1+(1,1)=1+(1,1) \Rightarrow$ ур-е имеет смысл

$a=b=c=2$: $2+(2,2)=2+(2,2)=2+(2,2) \Rightarrow$ ур-е имеет смысл ч.т.д

Ответ: R, т.к. $a=b=c$

②

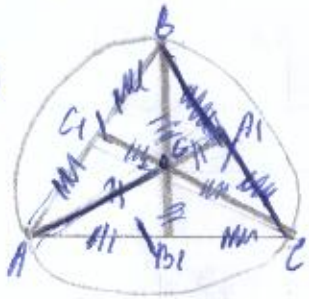

Дано: ΔABC, G - центроид $\Rightarrow \Delta ABC$ - равносторонний

Найти: $\frac{AG}{BC}$

Решение:

$AG=A_1G \Rightarrow AA_1=AG+A_1G$

Если $BC=AC=AB \Rightarrow BC$ заменим на AB

$\frac{AG}{BC} \Rightarrow A_1G = AG = A_1B$, т.к. все с. равны по свойству равностор. Δ

ΔABA_1:

$$\frac{AG}{BC}=\frac{A_1B}{AB}$$

ҚАЗАҚСТАН РЕСПУБЛИКАСЫ
БІЛІМ ЖӘНЕ ҒЫЛЫМ МИНИСТРЛІГІНІҢ
"ДАРЫН" РЕСПУБЛИКАЛЫҚ ҒЫЛЫМИ-ПРАКТИКАЛЫҚ ОРТАЛЫҒЫ
РЕСПУБЛИКАЛЫҚ МЕМЛЕКЕТТІК ҚАЗЫНАЛЫҚ КӘСІПОРНЫ

4

n_1	n_2	n_3
n_4	n_5	n_6
n_7	n_8	n_9

Цифры в сумме должны дать / равняться 5 =>
=> можно исключить 6, 7, 8, 9, т.к. они $\neq 5$
Соответственно:

$n_1+n_2+n_3=5$, либо же $n_1+n_4+n_7=5$

Мах цифр 5, всего 9 квадратиков, они могут повторяться =>
=> n_1 и $n_2=0$, могут равняться 0, а $n_3=5$ => другие равняться 6, поэтому
5 подходит. Формула $C_n^k=\frac{n!}{k!(n-k!)}$; $C_9^5=\frac{9!}{4!}=\frac{\cancel{4!}\cdot 5\cdot 6\cdot 7\cdot 8\cdot 9}{\cancel{4!}\cdot 5!}=\frac{5\cdot 6\cdot 7\cdot 8\cdot 9}{1\cdot 2\cdot 3\cdot 4\cdot 5}$
$=126$ способов

Ответ 126 способов

3 $a^2+142ab+5476b^2 \geq 5a+1364b-512$

Если $a=1$, $b=1$:

$1+142+5476 \geq 5+1364-512$ => неравенство верно

Если $a=2$, $b=2$:

$4+568+54764 \geq 10+2728-512$ => неравенство верно, соответственно т.к. квадрат дает умножение на это число

$(a^2+142ab+5476b^2)+3,5 \Rightarrow (a+74b)^2+3,5$

$\begin{cases} a^2+142ab+5476b^2 \geq 0 \\ 5a+1364b-512<0 \end{cases}$

Ответ неравенство справедливо для любых чисел

$\begin{cases} (a+74b)^2+3,5 \geq 0 \\ 5a+1364b-512<0 \end{cases}$

неравенство будет верным для всех действительных чисел

ҚАЗАҚСТАН РЕСПУБЛИКАСЫ
БІЛІМ ЖӘНЕ ҒЫЛЫМ МИНИСТРЛІГІНІҢ
ДАРЫН РЕСПУБЛИКАЛЫҚ ҒЫЛЫМИ-ПРАКТИКАЛЫҚ ОРТАЛЫҒЫ
РЕСПУБЛИКАЛЫҚ МЕМЛЕКЕТТІК ҚАЗЫНАЛЫҚ КӘСІПОРНЫ

Задание 1

М - 2 г

Э - 9 г

$k = 8$ г

$1780 / 2 = 890$

-16, 18, -18, 0

$A_k^n = \frac{n!}{(k-n)!} = \frac{8!}{(11-8)!} = \frac{8!}{4!} = \frac{\cancel{1 \cdot 2 \cdot 3 \cdot 4} \cdot 5 \cdot 6 \cdot 7 \cdot 8}{\cancel{1 \cdot 2 \cdot 3 \cdot 4}} = 1780$ (30, 210)

$\frac{1780}{2} = 890$ (способов)

Задание 2

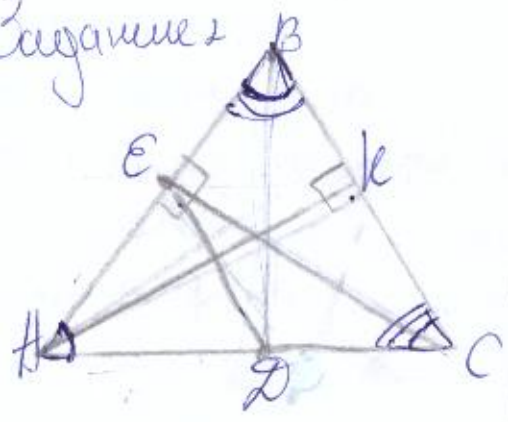

$E \neq A$; $B \neq A$

$EB = BK$; $CD = CK$

$AB = AC$

$\frac{AB}{2} = EB = BK$

$\frac{AC}{2} = CD = CK$.

E BCD лежит на прямой AK то $AB = AC$ доказать.

$AB = AC$ мы знаем что $EB = BK = \frac{AB}{2}$ и то есть

значит: $CD = CK = \frac{AC}{2}$, прямая лежит на AK

EBCD - четырехугольник который лежит на прямой AK

Берем треугольники EBC и AED $(EB + CD) \cdot 2 = AB = AC$

$\frac{AB}{2} \cdot \frac{AC}{2} = 1$ г $\frac{2 \cdot 2}{4} = \frac{4}{4} = 1$.

ҚАЗАҚСТАН РЕСПУБЛИКАСЫ БІЛІМ ЖӘНЕ ҒЫЛЫМ МИНИСТРЛІГІНІҢ "ДАРЫН" РЕСПУБЛИКАЛЫҚ ҒЫЛЫМИ-ПРАКТИКАЛЫҚ ОРТАЛЫҒЫ РЕСПУБЛИКАЛЫҚ МЕМЛЕКЕТТІК ҚАЗЫНАЛЫҚ КӘСІПОРНЫ

$a+(b,c)=b+(a,c)=c+(b,a)$

(x,y) - наибольший делитель x и y

a, b, c - неизвестные числа

Значит:

$a=2$

$b=4$

$c=0$

$2+(4,0)=4+(2,0)=0+(4,2)$

~~пусть a будет x~~

~~тогда~~

~~$x+(b,c)=x+(a,c)=x+(b,a)$~~

~~$a+(b,c)=0$ $b+(a,c)=0$ $c+(b,a)=0$~~

пусть a будет x

тогда

Задание 4

n - целое число

k - любое число

к k нашему a можно прибавить $b \cdot k$

b - любое целое число (и для каждого числа подбираем свое число)

Пусть $k=4$, $b=2$; $k=6$; $b=30$; $k=108$; $b=136$

$a=4\cdot 2=8$

$a=6\cdot 30=180$

$a=108\cdot 136=14688$

$C_k^n=\frac{n!}{(n-k)!\,n!}=\frac{3!}{(n-k)!\,n!}=\frac{3!}{(3-2)!\,3!}=\frac{3!}{1\cdot 3!}=\frac{3!}{3!}=\frac{1\cdot 2\cdot 3}{1\cdot 2\cdot 3}=0$

ҚАЗАҚСТАН РЕСПУБЛИКАСЫ БІЛІМ ЖӘНЕ ҒЫЛЫМ МИНИСТРЛІГІНІҢ ДАРЫН РЕСПУБЛИКАЛЫҚ ҒЫЛЫМИ-ПРАКТИКАЛЫҚ ОРТАЛЫҒЫ РЕСПУБЛИКАЛЫҚ МЕМЛЕКЕТТІК ҚАЗЫНАЛЫҚ КӘСІПОРНЫ

(4)

(1)

3	2	0
2	1	2
0	2	3

(2)

4	1	0
0	4	1
1	0	4

(3)

5	0	0
0	5	0
0	0	5

в каждой таблице можно поменять местами строки и столбцы 13 р.

$13 \cdot 3 = 39$ способов.

(3)

$a^2 + 141ab + 5776b^2 \geq 5a + 1364b - 512$

Левая часть в любом случае будет больше, т.к. изначально коэф-ты больше, а также переменные (a) и (b) в левой части стоят в квадрате - любое отрицательное число в квадрате положительно (левая часть всегда будет положе-на). Для (0) нер-во примет вид ($0 \geq -512$), что явл-ся истиной.

(1) $a+(b,c) = b+(c,a) = c+(a,b)$

(2)

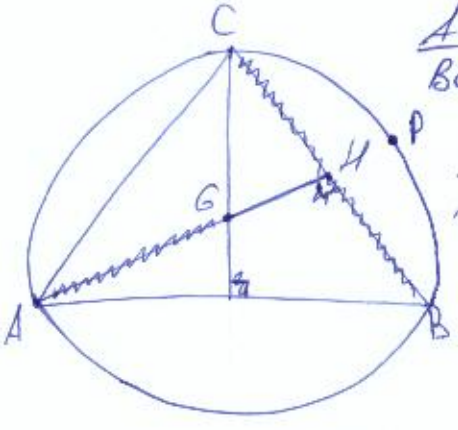

$\frac{AG}{BC}$ - ?

$\frac{AG}{AH} = \frac{2}{1}$ $\frac{HC}{HB} = \frac{1}{1}$

$\frac{BC}{AG} \approx \frac{2}{1}$

ҚАЗАҚСТАН РЕСПУБЛИКАСЫ
БІЛІМ ЖӘНЕ ҒЫЛЫМ МИНИСТРЛІГІНІҢ
ДАРЫН РЕСПУБЛИКАЛЫҚ ҒЫЛЫМИ-ПРАКТИКАЛЫҚ ОРТАЛЫҒЫ
РЕСПУБЛИКАЛЫҚ МЕМЛЕКЕТТІК ҚАЗЫНАЛЫҚ КӘСІПОРНЫ

(1) $a+(b,c)=b+(c,a)=c+(a,b)$

$1+(2\cdot 3)=2+(3\cdot 1)=3+(2\cdot 1)$

(2)

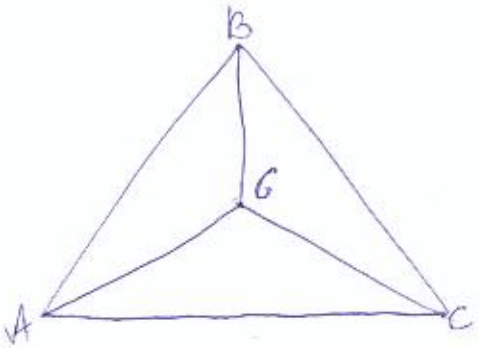

$\triangle ABC$ - үшбұрыш.

$\frac{AG}{BC}$ - ?

ҚАЗАҚСТАН РЕСПУБЛИКАСЫ
БІЛІМ ЖӘНЕ ҒЫЛЫМ МИНИСТРЛІГІНІҢ
САРЫНДЫ РЕСПУБЛИКАЛЫҚ ҒЫЛЫМИ-ПРАКТИКАЛЫҚ ОРТАЛЫҒЫ
РЕСПУБЛИКАЛЫҚ МЕМЛЕКЕТТІК ҚАЗЫНАЛЫҚ КӘСІПОРНЫ

(3) $a^2+141ab+5476b^2 \geq 5a+1364b-512$

ҚАЗАҚСТАН РЕСПУБЛИКАСЫ
ҰЛТТЫҚ БІЛІМ МИНИСТРЛІГІНІҢ
ДАРЫН РЕСПУБЛИКАЛЫҚ ҒЫЛЫМИ-ПРАКТИКАЛЫҚ ОРТАЛЫҒЫ
РЕСПУБЛИКАЛЫҚ МЕМЛЕКЕТТІК ҚАЗЫНАЛЫҚ КӘСІПОРНЫ

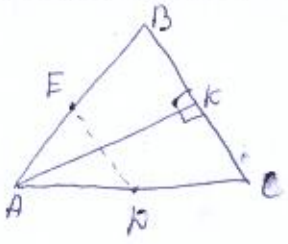

EBCD - трапеция EB=BK CD=CK
ABC - тиңқабырғалы үшбұрыш болса онда AB=AC=BC болады яғни △ABK=ACK K-ортаңы нүкте A-орта нүктесі ∠K-екіеуінде де 90° BK=KC сондықтан AB=AC

2-тапсырма.
$a+(b,c)=b+(c,a)=c+(a,b)$ егер бізге натурал сандар керек болса онда $a=2$ $b=2$ $c=2$ деп алаық
$2+(2,2)=2+(2,2)=2+(2,2)$ болып шығады яғни:
$4,2=4,2=4,2$ теңдік мүмкін

3-тапсырма
$a_i+a_j=a_{2022}$; $a_i\cdot a_j=a_{2022}$; $|a_i-a_j|=a_{2022}$
1011-тақ сан

4-тапсырма
$a^2+141ab+547b^2\geq 5a+136b-512$
$a^2+141ab+547b^2-5a-136b+512\geq 0$
$a(a+141b-5)+b(547b+376)\geq 0$

ҚАЗАҚСТАН РЕСПУБЛИКАСЫ
БІЛІМ ЖӘНЕ ҒЫЛЫМ МИНИСТРЛІГІНІҢ
"БАРЫНЫС" РЕСПУБЛИКАЛЫҚ ҒЫЛЫМИ-ПРАКТИКАЛЫҚ ОРТАЛЫҒЫ
РЕСПУБЛИКАЛЫҚ МЕМЛЕКЕТТІК ҚАЗЫНАЛЫҚ КӘСІПОРНЫ

N1

$A_7^2 = \frac{7!}{(7-2)!}$ $A_7^2 = \frac{7!}{(7-2)!} = \frac{7!}{5!} = \frac{\cancel{1\cdot2\cdot3\cdot4\cdot5}\cdot6\cdot7}{\cancel{1\cdot2\cdot3\cdot4\cdot5}} = 6\cdot7 = 42$

$A_k^n = \frac{k!}{(k-n)!}$

$k=7$ $n=2$

N2

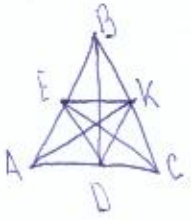

$ED = DK$

$CD = CK$

$AB = AC$

N3

$a+(b,c) = b+(c,a) = c+(a,b)$

$a=2$ $b=2$ $c=2$

$2+(2,2) = 2+(2,2) = 2+(2,2)$

N4

1 Сөміріс $= n - k + b\cdot k$

3 Сөміріс $= 3n - 3k + 3b\cdot 3k$

ҚАЗАҚСТАН РЕСПУБЛИКАСЫ
БІЛІМ ЖӘНЕ ҒЫЛЫМ МИНИСТРЛІГІНІҢ
"ДАРЫН" РЕСПУБЛИКАЛЫҚ ҒЫЛЫМИ-ПРАКТИКАЛЫҚ ОРТАЛЫҒЫ
РЕСПУБЛИКАЛЫҚ МЕМЛЕКЕТТІК ҚАЗЫНАЛЫҚ КӘСІПОРНЫ

mat007

1. 2 рет

1 матем	2 матем
7 эконом	6 эконом

3. $a+b, a+c = b+c, b+a, = c+a, c+b$. Жауабы: 3 бүтін сан.

2. $\angle AOD$ вертикаль $\angle BOK$, $AD = BK$, $BK = BE$, $AC = CD + AD$.
$\angle AOE$ вертикаль $\angle COK$, $AE = CK$, $CK = CD$, $AB = AE + EB$.

4. $\left.\begin{matrix} a+b\cdot k \\ a+b\cdot k \\ a+b\cdot k \end{matrix}\right\} 0$ Себебі: $k=0$ болса, онда бұл есеп 0 тең болады.
$k=0$

$\left.\begin{matrix} (a+b)\cdot 0 = 0 \\ (a+b)\cdot 0 = 0 \\ (a+b)\cdot 0 = 0 \end{matrix}\right\} = 0.$

ҚАЗАҚСТАН РЕСПУБЛИКАСЫ
БІЛІМ ЖӘНЕ ҒЫЛЫМ МИНИСТРЛІГІНІҢ
ДАРЫН РЕСПУБЛИКАЛЫҚ ҒЫЛЫМИ-ПРАКТИКАЛЫҚ ОРТАЛЫҒЫ
РЕСПУБЛИКАЛЫҚ МЕМЛЕКЕТТІК ҚАЗЫНАЛЫҚ КӘСІПОРНЫ

№1

Дано:

2 - математиков

10 - экономистов

составить комиссию из 8 человек

Сколькими способами можно составить комиссию, если в ней должен быть хоть 1 математик?

Решение

1/ 10 - 2 = 5 2/ 10 - 2 = 3 3/ 10 - 3 = 7

4/ 8 - 1 = 8 4/ 7 · 7 = 49

5/ 49 + 1 = 50 6/ 50 · 2 = 100

Ответ: 100 способами можно составить комиссию из 8 человек

№2

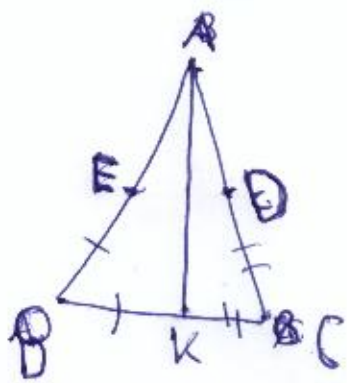

Дано:

$\triangle ABC$

AK - биссектриса

$E \neq A$ BC и $EB = BK$

$D \neq A$ $CD = CK$

Док-ть: что если точка пересечения диагоналей четырехугольника EBCD лежит на прямой AK то $AB = AC$

Решение

$EB = BK$, $CD = CK$ => $AB = AC$

Ответ: EBCD лежит на прямой AK

т.к E, D лежат по одну сторону от прямой BC и EBCD четырехугольник => EDCD лежит на прямой AK

№3

$a + (b, c) = b + (c, a) = c + (a, b)$.

(x, y) - наибольший общий делитель чисел x и y.

Найти все натуральные a, b, c

$a + b + c = abc$

$b, c + (a + a, b) = bc\,a, ca\,b$

ҚАЗАҚСТАН РЕСПУБЛИКАСЫ БІЛІМ ЖӘНЕ ҒЫЛЫМ МИНИСТРЛІГІНІҢ «ДАРЫН» РЕСПУБЛИКАЛЫҚ ҒЫЛЫМИ-ПРАКТИКАЛЫҚ ОРТАЛЫҒЫ» РЕСПУБЛИКАЛЫҚ МЕМЛЕКЕТТІК ҚАЗЫНАЛЫҚ КӘСІПОРНЫ

№ 4

Дано

Множество n-целых чисел
пусть представляет собой операцию в которой будет
k - любое число из множества выбрано любое
и к каждому числу
а из выбранного числа можно прибавить b·k,
где b любое целое число для каждого а выбирается
свое b. Доказать что за 3 << пропсна 7 можно
сделать все числа из множеств нулями.

Дано

k - 3
b - 10

ҚАЗАҚСТАН РЕСПУБЛИКАСЫ
БІЛІМ ЖӘНЕ ҒЫЛЫМ МИНИСТРЛІГІНІҢ
ДАРЫН РЕСПУБЛИКАЛЫҚ ҒЫЛЫМИ-ПРАКТИКАЛЫҚ ОРТАЛЫҒЫ
РЕСПУБЛИКАЛЫҚ МЕМЛЕКЕТТІК ҚАЗЫНАЛЫҚ КӘСІПОРНЫ

1. Берілгені

a математик – 2 адам

b экономист – 10 адам

c комиссия – 8 адам

Барлық үшін топ құруға болады?

шешуі:

$a \cdot b \cdot c = 2 \cdot 10 \cdot 8 = 160$

жауабы: 160 үшін

ҚАЗАҚСТАН РЕСПУБЛИКАСЫ
БІЛІМ ЖӘНЕ ҒЫЛЫМ МИНИСТРЛІГІНІҢ
ДАРЫН РЕСПУБЛИКАЛЫҚ ҒЫЛЫМИ-ПРАКТИКАЛЫҚ ОРТАЛЫҒЫ
РЕСПУБЛИКАЛЫҚ МЕМЛЕКЕТТІК ҚАЗЫНАЛЫҚ КӘСІПОРНЫ

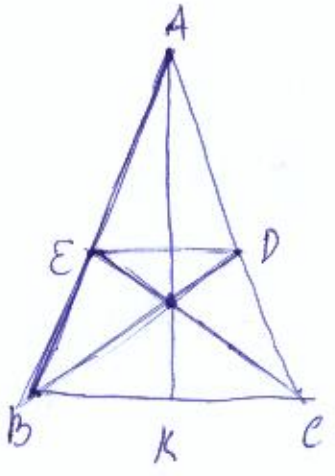

2 Берілгені: ABC үшбұрыш

AK - биссектриса

EB = BK

CD = CK

EBCD d радиусы нүктесі ∈ AK

дәлелдеу керек: AB = AC

Дәлелдеу:

AK – биссектриса, медиана

BK = CK болса,

BE = CD

DE – үшбұрыш орташа

ABC – теңбүйірлі үшбұрыш

BC – негізгі болса,

AC мен AB бүйірлері

AC = AB

ҚАЗАҚСТАН РЕСПУБЛИКАСЫ
БІЛІМ ЖӘНЕ ҒЫЛЫМ МИНИСТРЛІГІНІҢ
"ДАРЫН" РЕСПУБЛИКАЛЫҚ ҒЫЛЫМИ-ПРАКТИКАЛЫҚ ОРТАЛЫҒЫ"
РЕСПУБЛИКАЛЫҚ МЕМЛЕКЕТТІК ҚАЗЫНАЛЫҚ КӘСІПОРНЫ

3.

$a = 8$ $\qquad a + (b, c) = b + (a, c) = c + (a, b)$

$b = 4$ $\qquad 8 + (4; 8) = 4 + (8; 8) = 8 + (8; 4)$

$c = 8$ $\qquad 8 + 4 = 4 + 8 = 8 + 4$

$12 = 12 = 12$

ҚАЗАҚСТАН РЕСПУБЛИКАСЫ
БІЛІМ ЖӘНЕ ҒЫЛЫМ МИНИСТРЛІГІНІҢ
«ДАРЫН» РЕСПУБЛИКАЛЫҚ ҒЫЛЫМИ-ПРАКТИКАЛЫҚ ОРТАЛЫҒЫ
РЕСПУБЛИКАЛЫҚ МЕМЛЕКЕТТІК ҚАЗЫНАЛЫҚ КӘСІПОРНЫ

4.

Берілгені

n бүтін сонкон туратон шыгын

k - шыгкон тоңдан алынган сан

$(a+b)\cdot k$ - секіріс

b - бүтін сан

3 секіріс шаган шыгындат

барлыг санды кемі

айналдыру

шешуі:

$k=0$ болса,

$(a+b)\cdot 0$

$(3+7)\cdot 0=0$

$(4+8)\cdot 0=0$

$(5+9)\cdot 0=0$

ҚАЗАҚСТАН РЕСПУБЛИКАСЫ БІЛІМ ЖӘНЕ ҒЫЛЫМ МИНИСТРЛІГІНІҢ ДАРЫН РЕСПУБЛИКАЛЫҚ ҒЫЛЫМИ-ПРАКТИКАЛЫҚ ОРТАЛЫҒЫ РЕСПУБЛИКАЛЫҚ МЕМЛЕКЕТТІК ҚАЗЫНАЛЫҚ КӘСІПОРНЫ

Облысы / Область Ақмола облысы Предмет Математика

mat010

Қатысушының шешімдерін толтыруға арналған өріс / Поле для заполнения решений участника Парақ / Страница № 1

$C_{10}^{8} = \frac{8 \cdot 10 \cdot 9 \cdot 1}{8} = \frac{180}{8} = 20$

Жауабы: барлығы 20 әдіспен жүруге болады.

Парақтың артқы жағын толтырмаңыз / Обратную сторону листа не заполнять

ҚАЗАҚСТАН РЕСПУБЛИКАСЫ
БІЛІМ ЖӘНЕ ҒЫЛЫМ МИНИСТРЛІГІНІҢ
ҒАРЫШ ЖЕСПЕТІНДЕГІ ҰЛТТЫҚ ПРАКТИКАЛЫҚ ЗЕРТТЕУЛЕР
РЕСПУБЛИКАЛЫҚ МЕМЛЕКЕТТІК ҚАЗЫНАЛЫҚ КӘСІПОРНЫ

mat010

Себебі қиылысу нүктесі AK түзуінің бойында жатқандықтан, AE және AC нүктелері қалғанда, қиылысады. Сонымен қатар AE түзуі AC түзуінің бойында орналасқан.

ҚАЗАҚСТАН РЕСПУБЛИКАСЫ БІЛІМ ЖӘНЕ ҒЫЛЫМ МИНИСТРЛІГІНІҢ ДАРЫН РЕСПУБЛИКАЛЫҚ ҒЫЛЫМИ-ПРАКТИКАЛЫҚ ОРТАЛЫҒЫ РЕСПУБЛИКАЛЫҚ МЕМЛЕКЕТТІК ҚАЗЫНАЛЫҚ КӘСІПОРНЫ

mat010

$a + (b, c) = b + (c, a) = c + (a, b)$

$ab, ac, bc,$

$a = a_3, b_3, c_3$

ҚАЗАҚСТАН РЕСПУБЛИКАСЫ БІЛІМ ЖӘНЕ ҒЫЛЫМ МИНИСТРЛІГІНІҢ ДАРЫН РЕСПУБЛИКАЛЫҚ ҒЫЛЫМИ-ПРАКТИКАЛЫҚ ОРТАЛЫҒЫ РЕСПУБЛИКАЛЫҚ МЕМЛЕКЕТТІК ҚАЗЫНАЛЫҚ КӘСІПОРНЫ

mat010

3 ші Сөйлеміс жасап барлық жиынтықтың сандарды нөлге келтіру мүмкін емес. Себебі b саны бүтін санға бала алмандықтан, және нөл жылы сан көбейтілмі қосылғыннан кейін нөлге тең бола алмайды. Мысалы $2+2\cdot3=8$ бала басқада бүтін сандарда жалғанып кетіп қалады. Жиынтықтың сандар нөл болу үшін b және a сандары нөл болуы керек. Мысалы: $0+0\cdot3=0$.

ҚАЗАҚСТАН РЕСПУБЛИКАСЫ БІЛІМ ЖӘНЕ ҒЫЛЫМ МИНИСТРЛІГІНІҢ ДАРЫН РЕСПУБЛИКАЛЫҚ ҒЫЛЫМИ-ПРАКТИКАЛЫҚ ОРТАЛЫҒЫ РЕСПУБЛИКАЛЫҚ МЕМЛЕКЕТТІК ҚАЗЫНАЛЫҚ КӘСІПОРНЫ

а) Бізде 2 математик пен 8 экономистер бар.

1,2. Бізге барлығынан 8 оқушыдан тұратын топ керек

Сондықтан 1 ағаш

1) $\frac{2! \cdot 10!}{8!} = \frac{1 \cdot 2 \cdot 3 \cdot 4 \cdot 5 \cdot 6 \cdot 7 \cdot 8 \cdot 9 \cdot 10}{1 \cdot 2 \cdot 3 \cdot 4 \cdot 5 \cdot 6 \cdot 7 \cdot 8} = 28$

2) 2 ағаш

егерде әр топта бір математиктен керек болса

2 топ жасауға болады

Δ Δ
O O
O O
O O
O O
O O

3) 3 ағаш

тек 1 топ болады.

ҚАЗАҚСТАН РЕСПУБЛИКАСЫ
БІЛІМ ЖӘНЕ ҒЫЛЫМ МИНИСТРЛІГІНІҢ
ДАРЫН РЕСПУБЛИКАЛЫҚ ҒЫЛЫМИ-ПРАКТИКАЛЫҚ ОРТАЛЫҒЫ
РЕСПУБЛИКАЛЫҚ МЕМЛЕКЕТТІК ҚАЗЫНАЛЫҚ КӘСІПОРНЫ

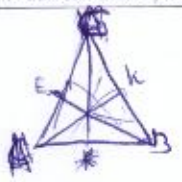

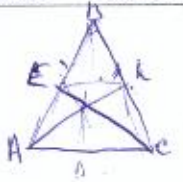

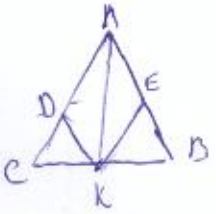

mat011

ΔABC

AK - биссектриса

$EB = BK$

$CD = CK$

$E = BCD_{\square}$ $d = AK$

$AB = AC$ - ?

ҚАЗАҚСТАН РЕСПУБЛИКАСЫ
БІЛІМ ЖӘНЕ ҒЫЛЫМ МИНИСТРЛІГІНІҢ
"ДАРЫН" РЕСПУБЛИКАЛЫҚ ҒЫЛЫМИ-ПРАКТИКАЛЫҚ ОРТАЛЫҒЫ"
РЕСПУБЛИКАЛЫҚ МЕМЛЕКЕТТІК ҚАЗЫНАЛЫҚ КӘСІПОРНЫ

$a = 1$

$b = 2$

$c = 3$

$a + (b; c) = b + (c, a) = c + (a; b)$

$2 + (3; 1) = 2 + (3; 1) = 3 + (1; 2)$

$5 = 5 = 5$

ҚАЗАҚСТАН РЕСПУБЛИКАСЫ
БІЛІМ ЖӘНЕ ҒЫЛЫМ МИНИСТРЛІГІНІҢ
ДАРЫН РЕСПУБЛИКАЛЫҚ ҒЫЛЫМИ-ПРАКТИКАЛЫҚ ОРТАЛЫҒЫ
РЕСПУБЛИКАЛЫҚ МЕМЛЕКЕТТІК ҚАЗЫНАЛЫҚ КӘСІПОРНЫ

mat011

Қатысушының шешімдерін толтыруға арналған өріс / Поле для заполнения решений участника Парақ / Страница №

1 $-\frac{2}{2}+\frac{1}{\cancel{2}}\cdot\frac{\cancel{4}^{2}}{2}=-\frac{+2}{2}+\frac{1}{2}=\frac{-4}{2}=-2$

$\frac{1}{2}+\frac{2}{\cancel{2}}\cdot\frac{\cancel{4}^{2}}{2}=\frac{1}{2}+\frac{2}{1}=\frac{5}{2}=1$

$\frac{\cancel{2}}{3}+\frac{\cancel{2}}{2}\cdot\frac{3}{\cancel{2}}=\frac{2}{3}+\frac{3}{2}=\frac{5}{3}=1$

Енді барлығын қосамыз

$1+1-2=0$

Парақтың артқы жағын толтырмаңыз / Обратную сторону листа не заполнять

ҚАЗАҚСТАН РЕСПУБЛИКАСЫ
БІЛІМ ЖӘНЕ ҒЫЛЫМ МИНИСТРЛІГІНІҢ
"ДАРЫН" РЕСПУБЛИКАЛЫҚ ҒЫЛЫМИ-ПРАКТИКАЛЫҚ ОРТАЛЫҒЫ
РЕСПУБЛИКАЛЫҚ МЕМЛЕКЕТТІК ҚАЗЫНАЛЫҚ КӘСІПОРНЫ

mat012

У нас есть 2 математика
и 10 экономистов.
комиссия - 8 человек =>

Человек в общем 12 =>

можно составить 1 комиссию
так как всего 12 человек

ҚАЗАҚСТАН РЕСПУБЛИКАСЫ
БІЛІМ ЖӘНЕ ҒЫЛЫМ МИНИСТРЛІГІНІҢ
ДАРЫН РЕСПУБЛИКАЛЫҚ ҒЫЛЫМИ-ПРАКТИКАЛЫҚ ОРТАЛЫҒЫ
РЕСПУБЛИКАЛЫҚ МЕМЛЕКЕТТІК ҚАЗЫНАЛЫҚ КӘСІПОРНЫ

mat012

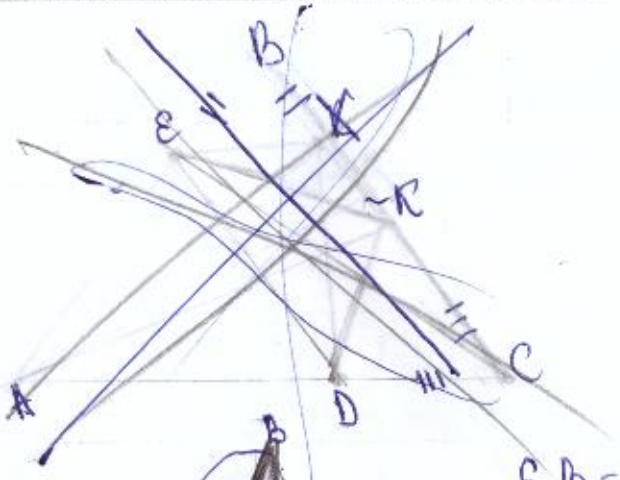

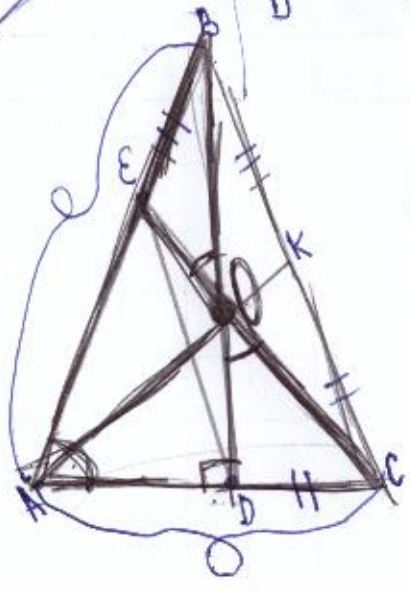

EB = BK (по условию)
CD = CK (по условию)

Рассмотрим CABO.

∠EOB = ∠DOC так как они вертикальные

ҚАЗАҚСТАН РЕСПУБЛИКАСЫ БІЛІМ ЖӘНЕ ҒЫЛЫМ МИНИСТРЛІГІНІҢ ДАРЫН РЕСПУБЛИКАЛЫҚ ҒЫЛЫМИ-ПРАКТИКАЛЫҚ ОРТАЛЫҒЫ РЕСПУБЛИКАЛЫҚ МЕМЛЕКЕТТІК ҚАЗЫНАЛЫҚ КӘСІПОРНЫ

mat012

$a+(b,c)=b+(c,a)=c(a,b)$

x, y наибольшие общие делитель.

$a=5$

$5+(5,5)=5+(5,5)=5(5,5)$

значит можно взять любое число от 1 до $+\infty$

ҚАЗАҚСТАН РЕСПУБЛИКАСЫ БІЛІМ ЖӘНЕ ҒЫЛЫМ МИНИСТРЛІГІНІҢ ДАРЫН РЕСПУБЛИКАЛЫҚ ҒЫЛЫМИ-ПРАКТИКАЛЫҚ ОРТАЛЫҒЫ РЕСПУБЛИКАЛЫҚ МЕМЛЕКЕТТІК ҚАЗЫНАЛЫҚ КӘСІПОРНЫ

Облысы / Область Ақмола Предмет математика

mat012

Қатысушының шешімдерін толтыруға арналған өріс / Поле для заполнения решений участника Парақ / Страница № 4

1 2 3 4 5 6 8182

$a + (b \cdot k)$

$5 + (3 \cdot 9) = 32.$

$5 + (6 \cdot 9) = 5 + 54 = 59$

$5 + (7 \cdot 9) = 5 + 63 = 68$

~~32+59+67~~

14

Парақтың артқы жағын толтырмаңыз / Обратную сторону листа не заполнять

ҚАЗАҚСТАН РЕСПУБЛИКАСЫ
БІЛІМ ЖӘНЕ ҒЫЛЫМ МИНИСТРЛІГІНІҢ
ДАРЫН РЕСПУБЛИКАЛЫҚ ҒЫЛЫМИ-ПРАКТИКАЛЫҚ ОРТАЛЫҒЫ
РЕСПУБЛИКАЛЫҚ МЕМЛЕКЕТТІК ҚАЗЫНАЛЫҚ КӘСІПОРНЫ

12 всего 9 баллы 10 экономия ?

4

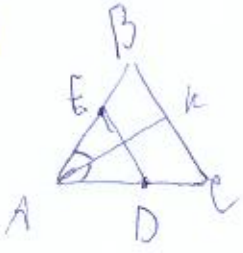

Так как ΔABC равнобедренный $AB = AC$

3). $a=1$ $b=1$ $c=1$.

4) $a+3b=0$

$1+3b=0$ $2+3b=0$

$b=-\frac{1}{3}$ $b=-\frac{2}{3}$

$1+(-3\cdot\frac{1}{3})=0$ $2+(-3\cdot\frac{2}{3})=0$

ҚАЗАҚСТАН РЕСПУБЛИКАСЫ БІЛІМ ЖӘНЕ ҒЫЛЫМ МИНИСТРЛІГІНІҢ "ДАРЫН" РЕСПУБЛИКАЛЫҚ ҒЫЛЫМИ-ПРАКТИКАЛЫҚ ОРТАЛЫҒЫ РЕСПУБЛИКАЛЫҚ МЕМЛЕКЕТТІК КАЗЫНАЛЫҚ КӘСІПОРНЫ